Ordinare numeri

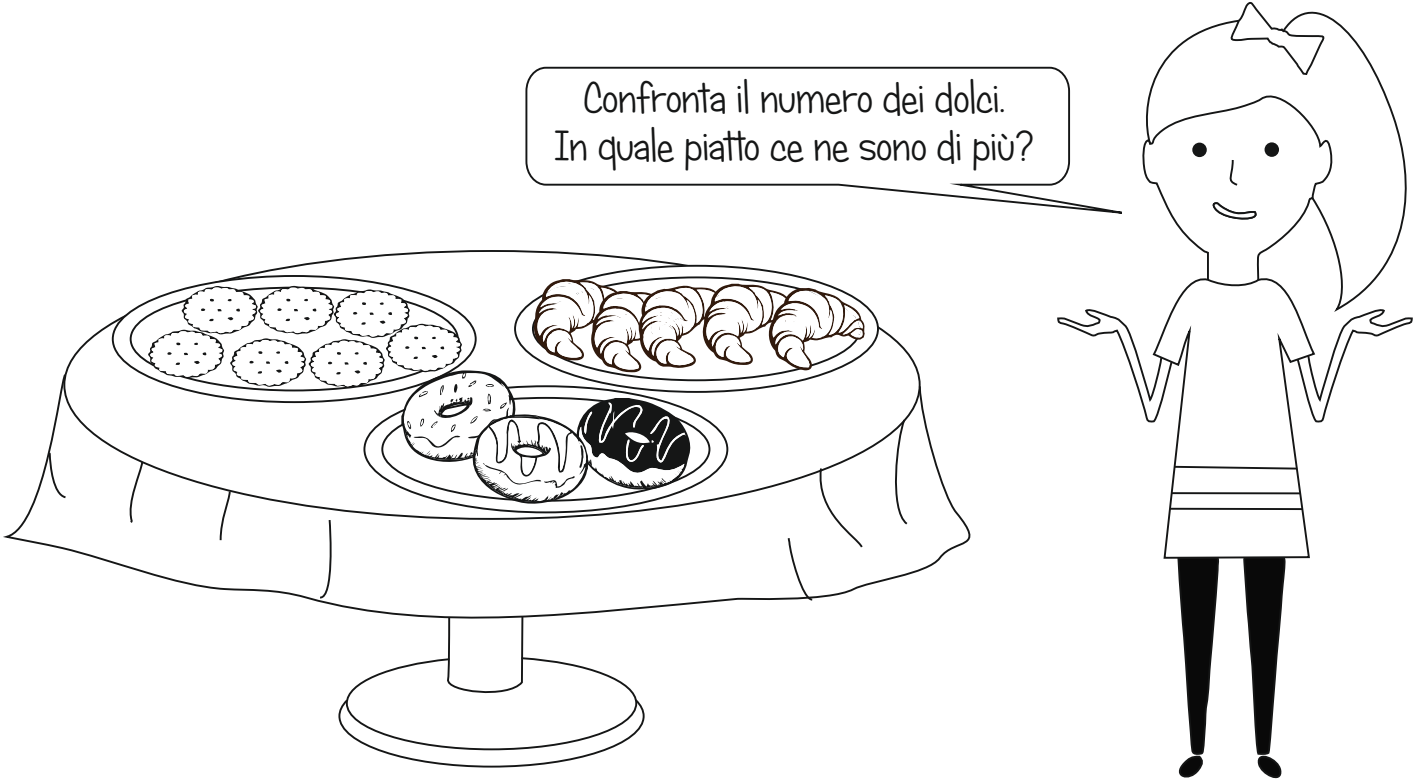

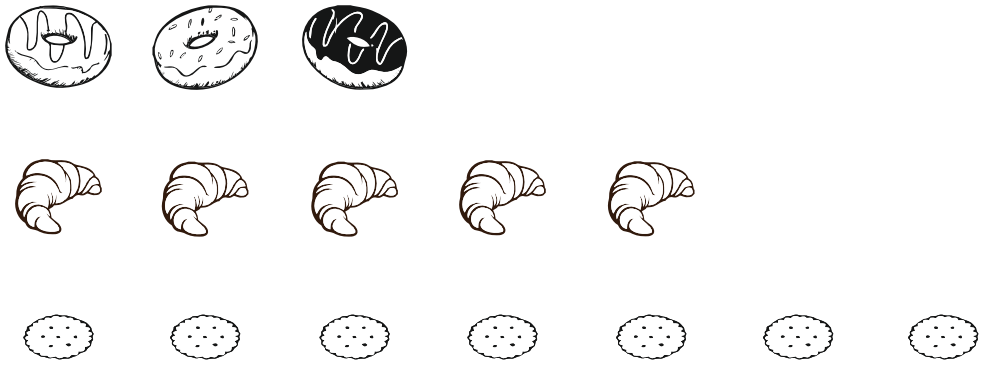

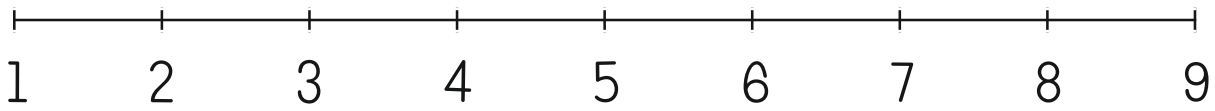

___ è maggiore di ___ ___ è minore di ___

___ è maggiore di ___ ___ è minore di ___

☐ ☐ ☐ ☐ ☐ ☐