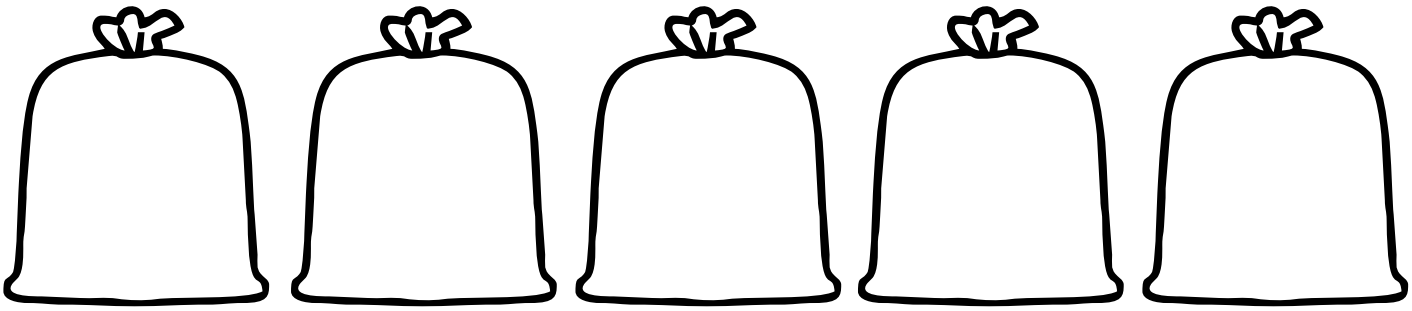

Al supermercato ci sono 5 sacchetti. Ogni sacchetto contiene 8 patate.

Quante patate sono in tutto?

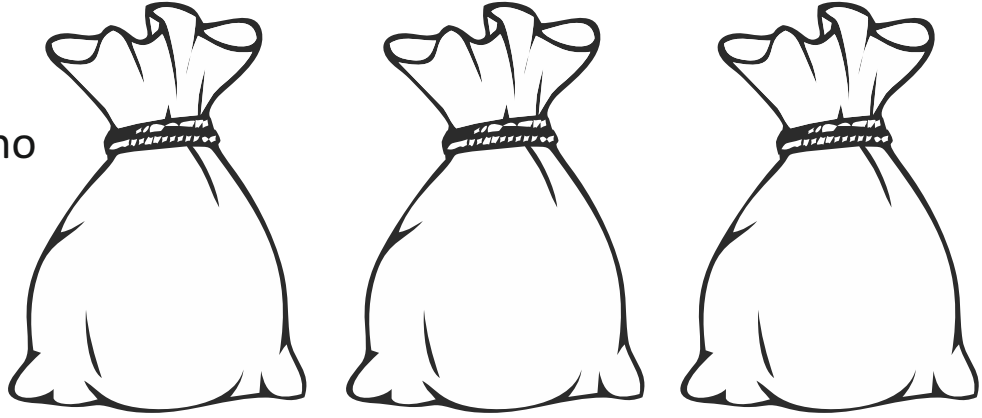

Il fruttivendolo ha preparato

3 sacchetti.

In ogni sacchetto ci sono

6 mele.

Quante mele sono

in tutto?

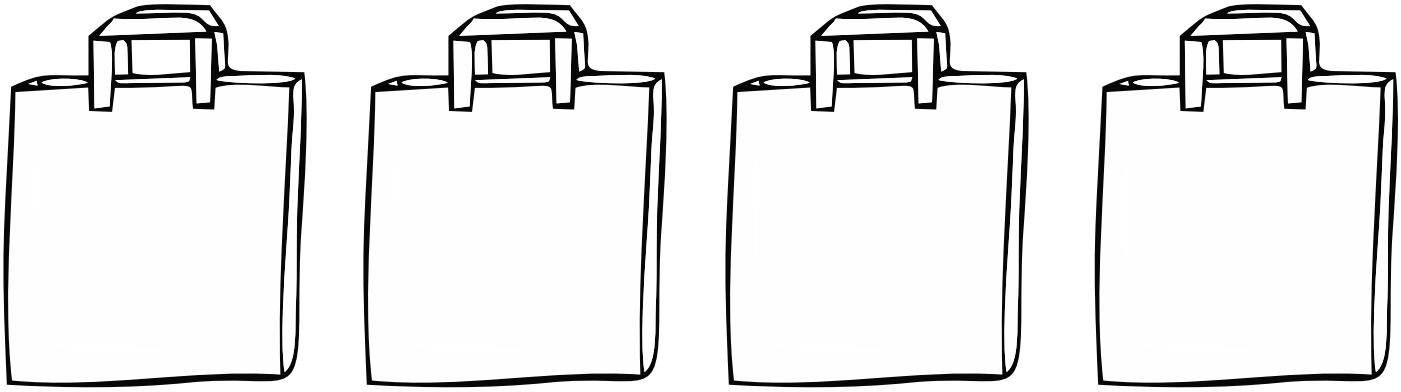

Ho preso 4 sacchetti. In ogni sacchetto ho messo 3 bottiglie.
Quante bottiglie sono?

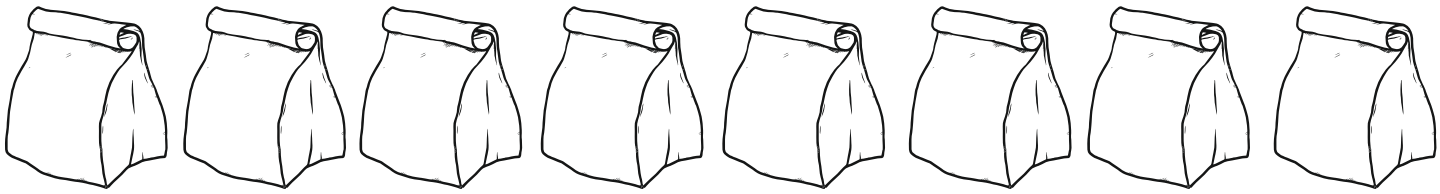

Il fornaio ha preparato 8 sacchetti.

In ogni sacchetto ha messo 2 pizzette.

Quante pizzette sono in tutto?